Driehoeken onderscheiden

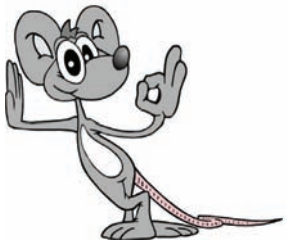

Noem de verschillende driehoeken en beschrijf hun kenmerken!

Indeling naar de hoeken:

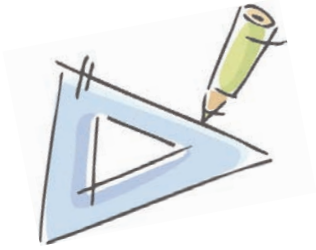

1 _____

Eigenschappen: _____

_____

_____

2 _____

Eigenschappen: _____

_____

_____

3 _____

Eigenschappen: _____

_____

_____

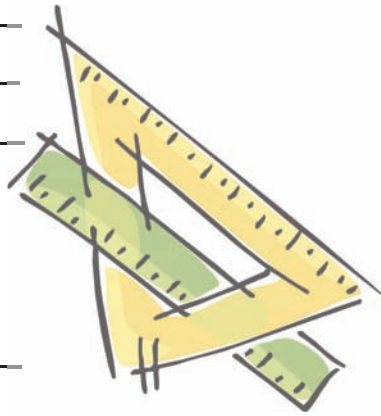

Indeling naar zijden:

1 _____

Eigenschappen: _____

_____

_____

2 _____

Eigenschappen: _____

_____

_____

3 _____

Eigenschappen: _____

_____

_____

JI © Aduis

Driehoeken onderscheiden

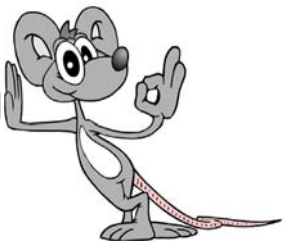

Rangschik de driehoeken op hun eigenschappen in de tabel hieronder!

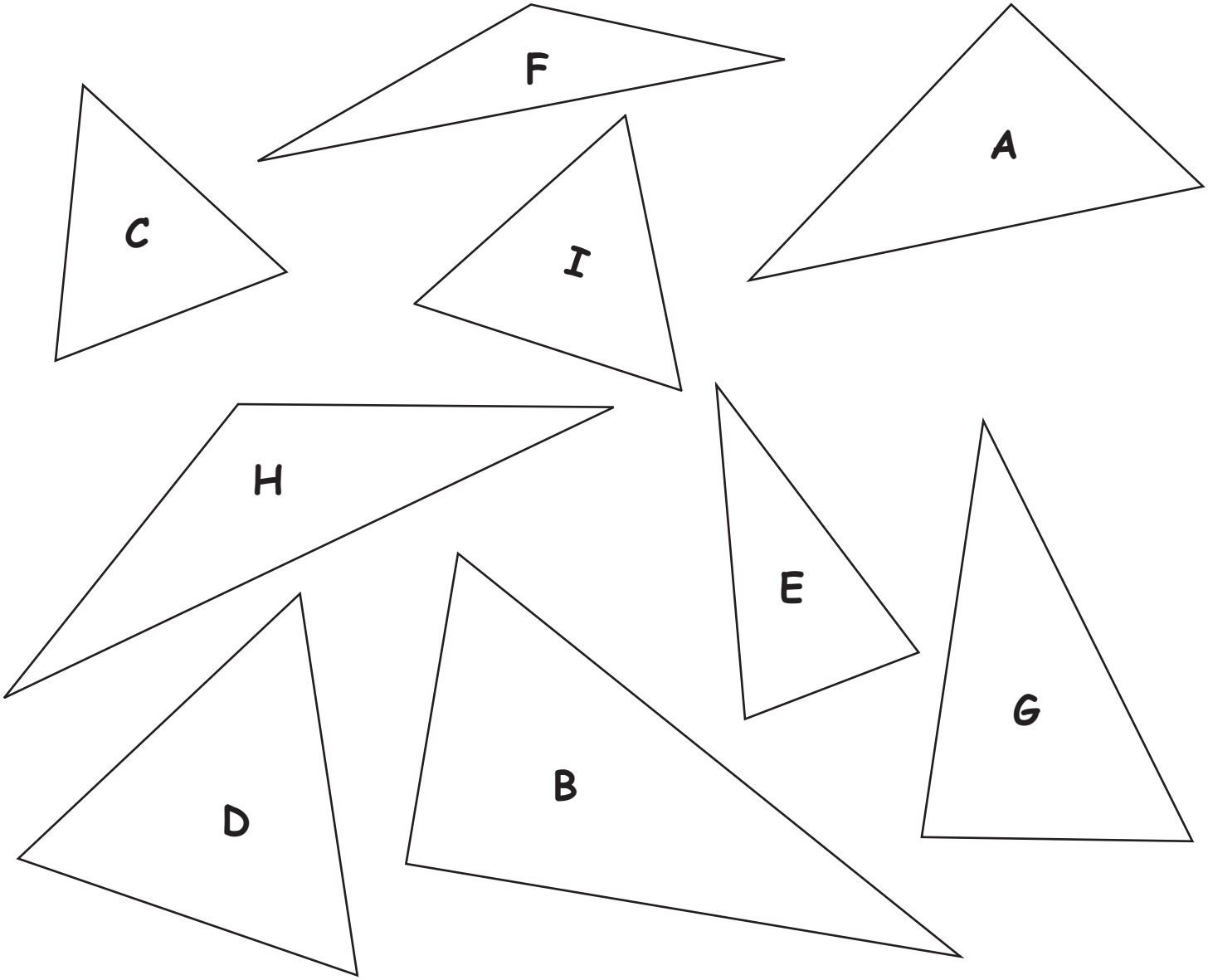

	gelijkbenige driehoek	gelijkzijdige driehoek	ongelijkzijdige driehoek
scherpe driehoek			
stompe driehoek			
rechthoekige driehoek			

JI © Aduis