Geld uit de spaarpot tellen

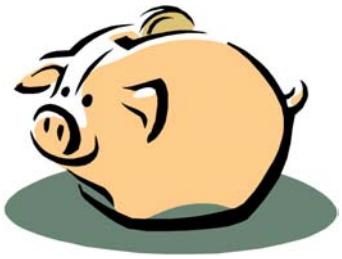

Hoeveel geld bevindt zich in elke spaarpot?
Noteer het totaalbedrag in het vakje.

1€ 2€ 2€ 1€ 1€

10€ 20€ 10€

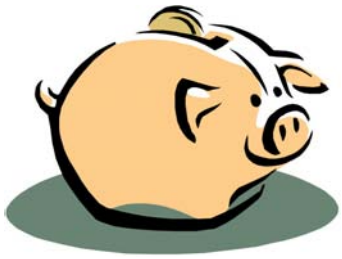

1€ 2€ 2€ 1€ 2€

10€ 50€ 10€ 5€

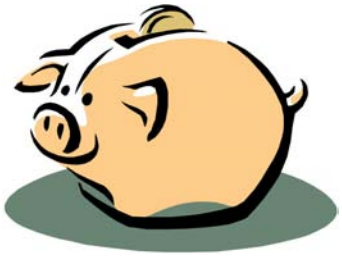

50€ 1€ 20€ 2€ 10€ 5€ 1€

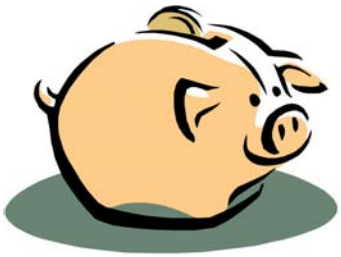

5€ 2€ 1€ 20€ 1€ 20€ 2€ 1€

JI © Aduis