EEN REKENVERHAAL

Vertel de rekenverhalen, doordat je de juiste cijfers onder de verhalen schrijft.

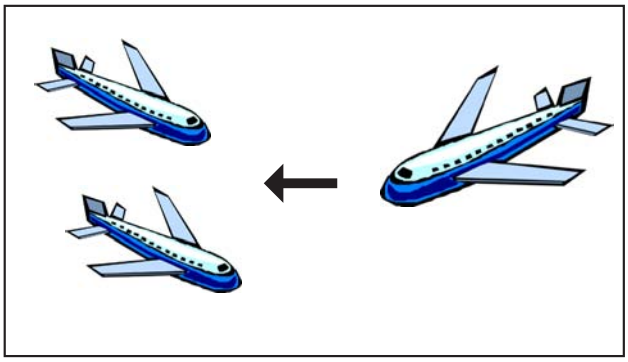

☐ + ☐ = ☐

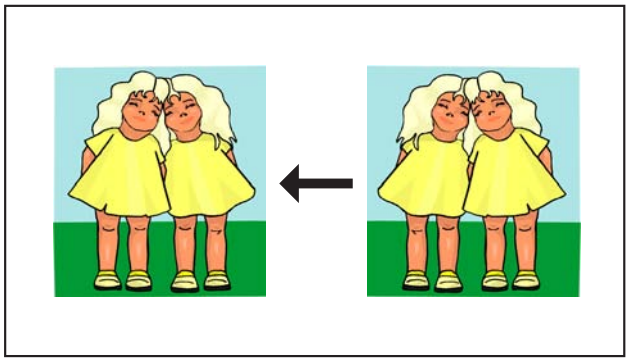

☐ + ☐ = ☐

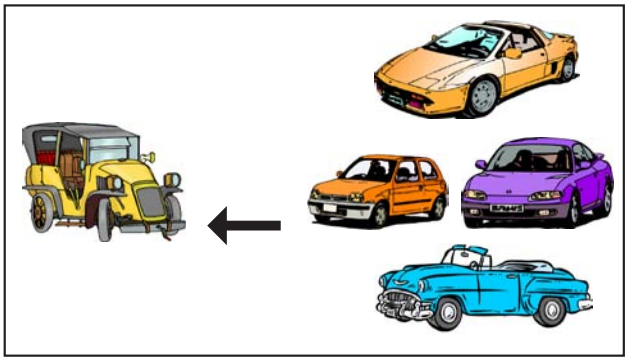

☐ + ☐ = ☐

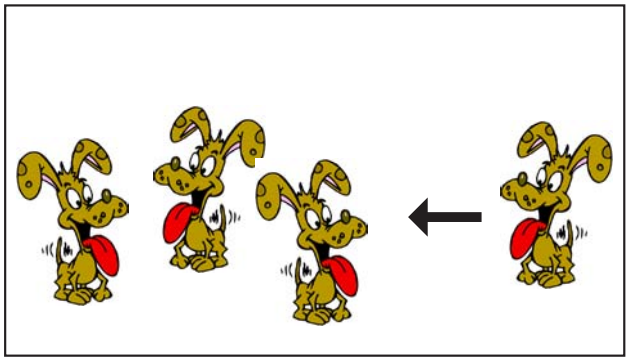

☐ + ☐ = ☐

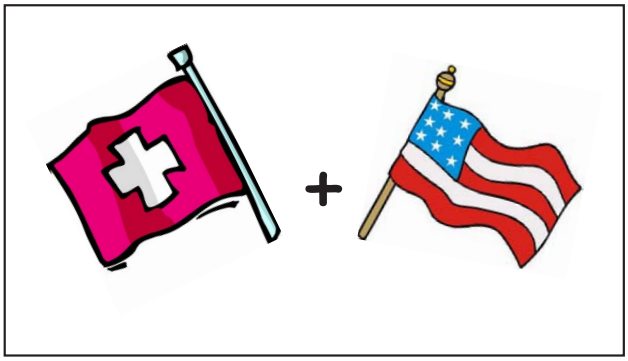

☐ + ☐ = ☐

Nu is de situatie omgekeerd, probeer zelf een rekenverhaal te tekenen.

2 + 1 = 3

JI © Aduis